Doğal Sayılarda Bölük Kavramı, Basamak Değeri ve Çözümleme

Aşağıda verilen tabloları örnekteki gibi doldurunuz.

758982	
Binler Bölüğü	Birler Bölüğü
758	982

455785	

55554	

42447	

214544	

252237	

2782	

24286	

745632	

7568	

577886	

7832	

10005	

102500	

455850	

Aşağıda okunuşu verilen sayıların örnekteki gibi bölük isimlerini ve bölüğü oluşturan sayılarını yazınız.

Yedi yüz seksen altı bin üç yüz on	
Binler Bölüğü	Birler Bölüğü
786	310

Bin dört yüz on altı	

Yirmi beş bin yüz kırk yedi	

Sekiz yüz bin otuz altı	

Elli bin dokuz yüz üç	

Dokuz bin dokuz yüz doksan altı	

Dört yüz yetmiş beş bin üç	

Doksan bin doksan dokuz	

Yedi yüz elli yedi bin üç yüz on bir	

Otuz bin otuz	

Altı bin dört yüz elli altı	

Yedi yüz bin dokuz	

Aşağıda bölükleri verilen doğal sayıları örnekteki gibi oluşturup, yanına okunuşunu yazınız.

Binler Bölüğü	548		Beş yüz kırk sekiz bin dört yüz yirmi dokuz		
Birler Bölüğü	429				
Ybn	Obn	Bn	Y	O	B
5	4	8	4	2	9

Binler Bölüğü	958				
Birler Bölüğü	453				
Ybn	Obn	Bn	Y	O	B

Binler Bölüğü	4				
Birler Bölüğü	524				
Ybn	Obn	Bn	Y	O	B

Binler Bölüğü	70				
Birler Bölüğü	005				
Ybn	Obn	Bn	Y	O	B

Binler Bölüğü	54				
Birler Bölüğü	254				
Ybn	Obn	Bn	Y	O	B

Binler Bölüğü	43				
Birler Bölüğü	009				
Ybn	Obn	Bn	Y	O	B

Binler Bölüğü	749				
Birler Bölüğü	453				
Ybn	Obn	Bn	Y	O	B

Binler Bölüğü	4				
Birler Bölüğü	570				
Ybn	Obn	Bn	Y	O	B

Tabloları örnekteki gibi doldurunuz.

478483						
	Binler Bölüğü			Birler Bölüğü		
Sayı	4	7	8	4	8	3
Basamak Adları	Yüz binler	On binler	Binler	Yüzler	Onlar	Birler
Basamak Değerleri	400000	70000	8000	400	80	3
Okunuşu	Dört yüz yetmiş sekiz bin dört yüz seksen üç					

46952						
	Binler Bölüğü			Birler Bölüğü		
Sayı						
Basamak Adları						
Basamak Değerleri						
Okunuşu						

42009						
	Binler Bölüğü			Birler Bölüğü		
Sayı						
Basamak Adları						
Basamak Değerleri						
Okunuşu						

308245						
	Binler Bölüğü			Birler Bölüğü		
Sayı						
Basamak Adları						
Basamak Değerleri						
Okunuşu						

Tabloları örnekteki gibi doldurunuz.

10254						
	Binler Bölüğü			Birler Bölüğü		
Sayı						
Basamak Adları						
Basamak Değerleri						
Okunuşu						

1023						
	Binler Bölüğü			Birler Bölüğü		
Sayı						
Basamak Adları						
Basamak Değerleri						
Okunuşu						

740589						
	Binler Bölüğü			Birler Bölüğü		
Sayı						
Basamak Adları						
Basamak Değerleri						
Okunuşu						

80014						
	Binler Bölüğü			Birler Bölüğü		
Sayı						
Basamak Adları						
Basamak Değerleri						
Okunuşu						

Aşağıda verilen doğal sayıların basamak adlarını yazınız.

5 2 5 8 5 6

.....
.....
.....
.....
.....
.....

2 5 9 4 2 5

.....
.....
.....
.....
.....
.....

6 5 2 7 8 1

.....
.....
.....
.....
.....
.....

5 7 1 2 3 6

.....
.....
.....
.....
.....
.....

4 8 2 5 7 9

.....
.....
.....
.....
.....
.....

1 0 0 0 0 5

.....
.....
.....
.....
.....
.....

9 5 4 8 2 3

.....
.....
.....
.....
.....
.....

2 7 9 8 5 9

.....
.....
.....
.....
.....
.....

Basamaklara ve basamaklarda verilen rakamlara dikkat ederek istenen sayıları oluşturunuz.

Birler basamağı	5
Binler basamağı	3
Onlar basamağı	8
Yüz binler basamağı	1
On binler basamağı	4
Yüzler basamağı	8
143885	

Birler basamağı	8
Onlar basamağı	0
On binler basamağı	0
Yüz binler basamağı	7
Binler basamağı	8
Yüzler basamağı	9

Yüzler basamağı	4
Yüz binler basamağı	2
Onlar basamağı	0
On binler basamağı	0
Binler basamağı	5
Birler basamağı	9

Birler basamağı	2
Binler basamağı	4
Onlar basamağı	5
Yüz binler basamağı	0
On binler basamağı	0
Yüzler basamağı	9

Yüz binler basamağı	5
Binler basamağı	3
Onlar basamağı	8
Birler basamağı	1
Yüzler basamağı	4
On binler basamağı	8

On binler basamağı	4
Binler basamağı	7
Yüzler basamağı	3
Yüz binler basamağı	0
Birler basamağı	8
Onlar basamağı	1

Aşağıdaki sayıların basamak değerlerini yazınız

2 8 4 2 5 9 Basamak Değeri

9
50
200
4000
80000
200000

4 0 0 1 7 5 Basamak Değeri

5 4 8 2 4 6 Basamak Değeri

8 4 1 9 0 3 Basamak Değeri

5 4 8 2 4 6 Basamak Değeri

8 4 1 9 0 3 Basamak Değeri

Aşağıda verilen doğal sayıları örnekteki gibi çözümleyiniz.

624 381 = 600 000 + 20 000 + 4000 + 300 + 80 + 1

848 255 .....

446 725 .....

325 304 .....

248 125 .....

74 216 .....

9405 .....

205 402 .....

412 886 .....

505 218 .....

105 304 .....

80 125 .....

500 040 .....

MATEMATİK

4.SINIF

Aşağıda çözümlenmiş hâlde verilen doğal sayıları yazınız.

600 000 + 20 000 + 5000 + 200 + 20 + 4	635220
500 000 + 30 000 + 2000 + 0 + 0 + 2	
200 000 + 30 000 + 4000 + 0 + 30 + 5	
700 000 + 0 + 0 + 300 + 30 + 1	
500 000 + 40 000 + 8000 + 500 + 40 + 7	
900 000 + 30 000 + 8000 + 300 + 10 + 9	
700 000 + 50 000 + 8000 + 100 + 0 + 0	
600 000 + 40 000 + 1000 + 600 + 90 + 5	
100 000 + 80 000 + 6000 + 0 + 10 + 9	
800 000 + 80 000 + 6000 + 300 + 20 + 8	
400 000 + 90 000 + 8000 + 100 + 0 + 0	
700 000 + 80 000 + 1000 + 600 + 90 + 5	
200 000 + 50 000 + 6000 + 0 + 10 + 9	

MATEMATİK

4.SINIF

Aşağıda verilen doğal sayıları örnekteki gibi çözümleyiniz.

901 266= 9 birlik+1 binlik+ 2 yüzlük+ 6 onluk + 6 birlik

458 005 .....

346 925 .....

225 345 .....

748 179 .....

83 205 .....

7410 .....

805 702 .....

712 886 .....

409 145 .....

283 587 .....

90 125 .....

100 040 .....

Aşağıda çözümlenmiş hâlde verilen doğal sayıları yazınız.

2 binlik + 3 yüzlük + 5 onluk + 6 birlik	2356
6 yüz binlik + 4 binlik + 3 yüzlük + 5 onluk + 4 birlik	
2 yüz binlik + 4 binlik + 3 yüzlük + 5 onluk + 4 birlik	
9 on binlik + 1 binlik + 2 onluk + 1 birlik	
7 yüz binlik + 5 binlik + 6 onluk + 6 birlik	
8 yüz binlik + 8 on binlik + 9 yüzlük + 3 birlik	
3 yüz binlik + 8 on binlik + 7 binlik + 5 onluk	
8 on binlik + 4 binlik + 5 yüzlük	
5yüz binlik + + + 5 yüzlük + 8 onluk + 3 birlik	
1 yüz binlik + 6 yüzlük + 1 birlik	
3 yüz binlik + 4 on binlik + 7 yüzlük + 5 onluk	